Волшебный мир чисел

Воспитатели :Филимонова И.Э
Киреева Т.Ф.

❖Посчитай от 1 до 10 и обратно

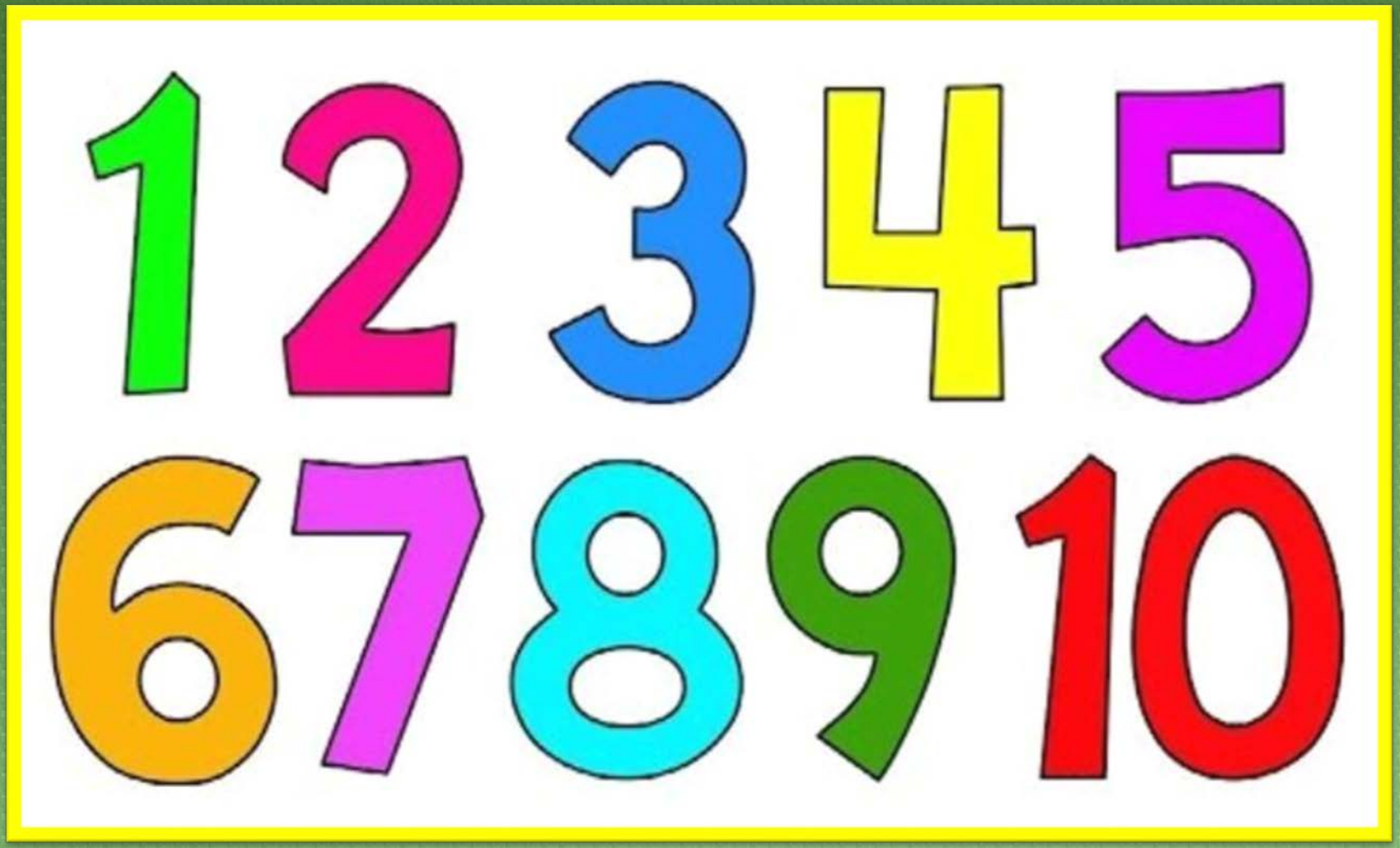

❖ **Сколько шариков на картинке**

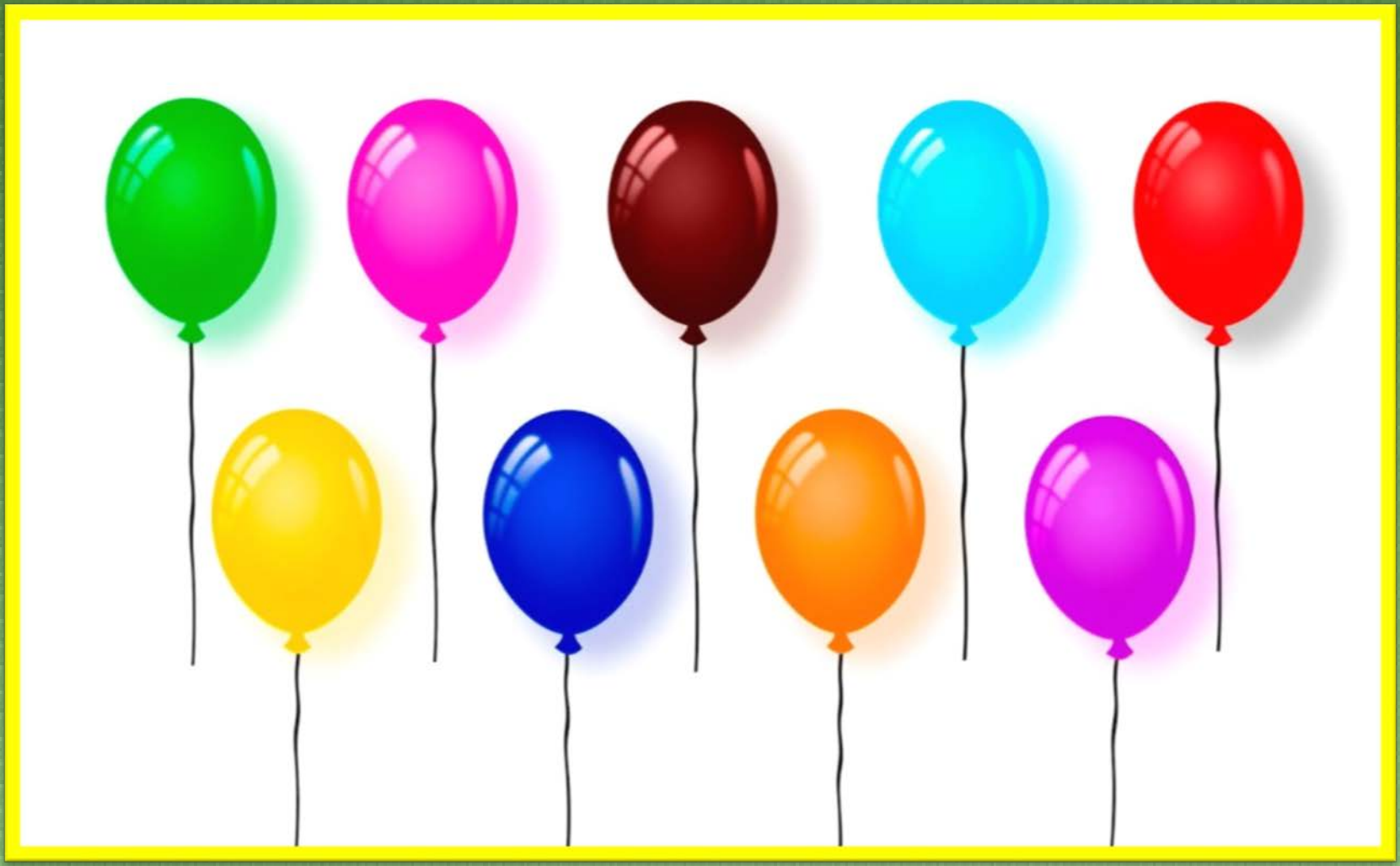

❖ Посчитай и найди ошибку

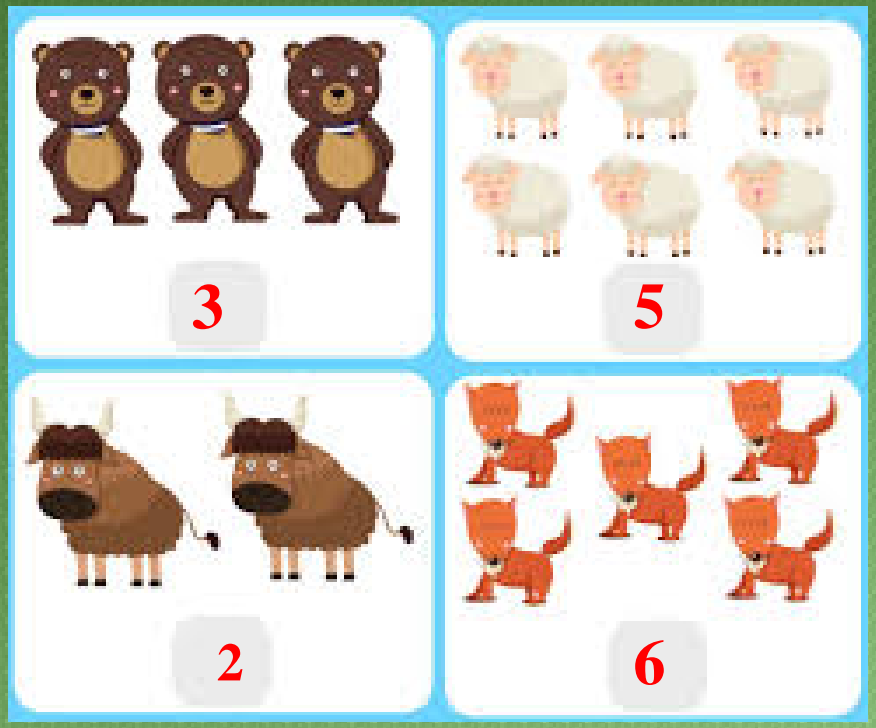

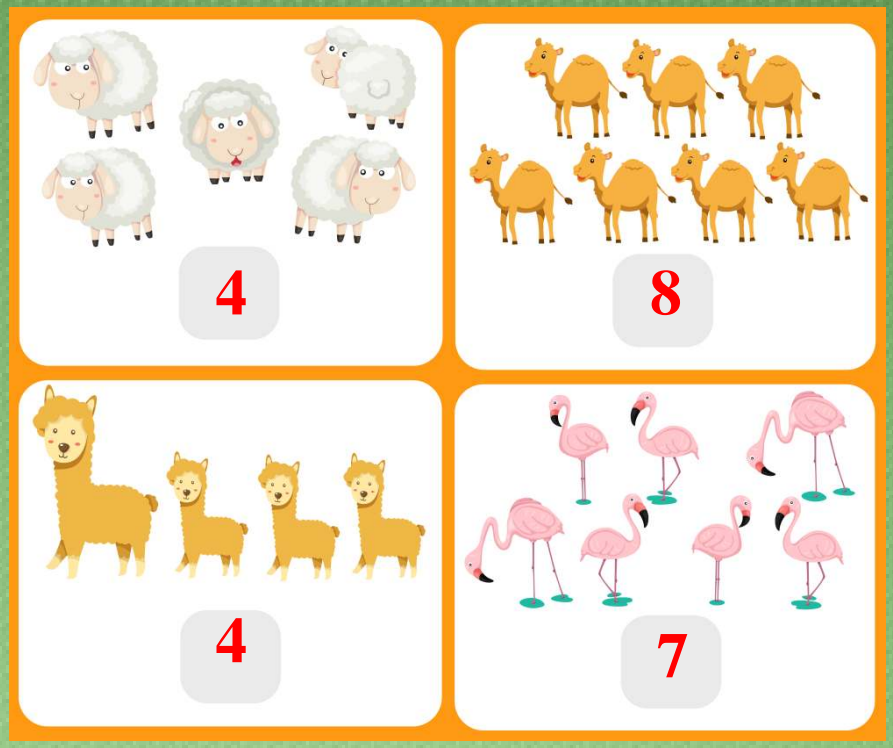

❖ **Соедини число с подходящим количеством предметов**

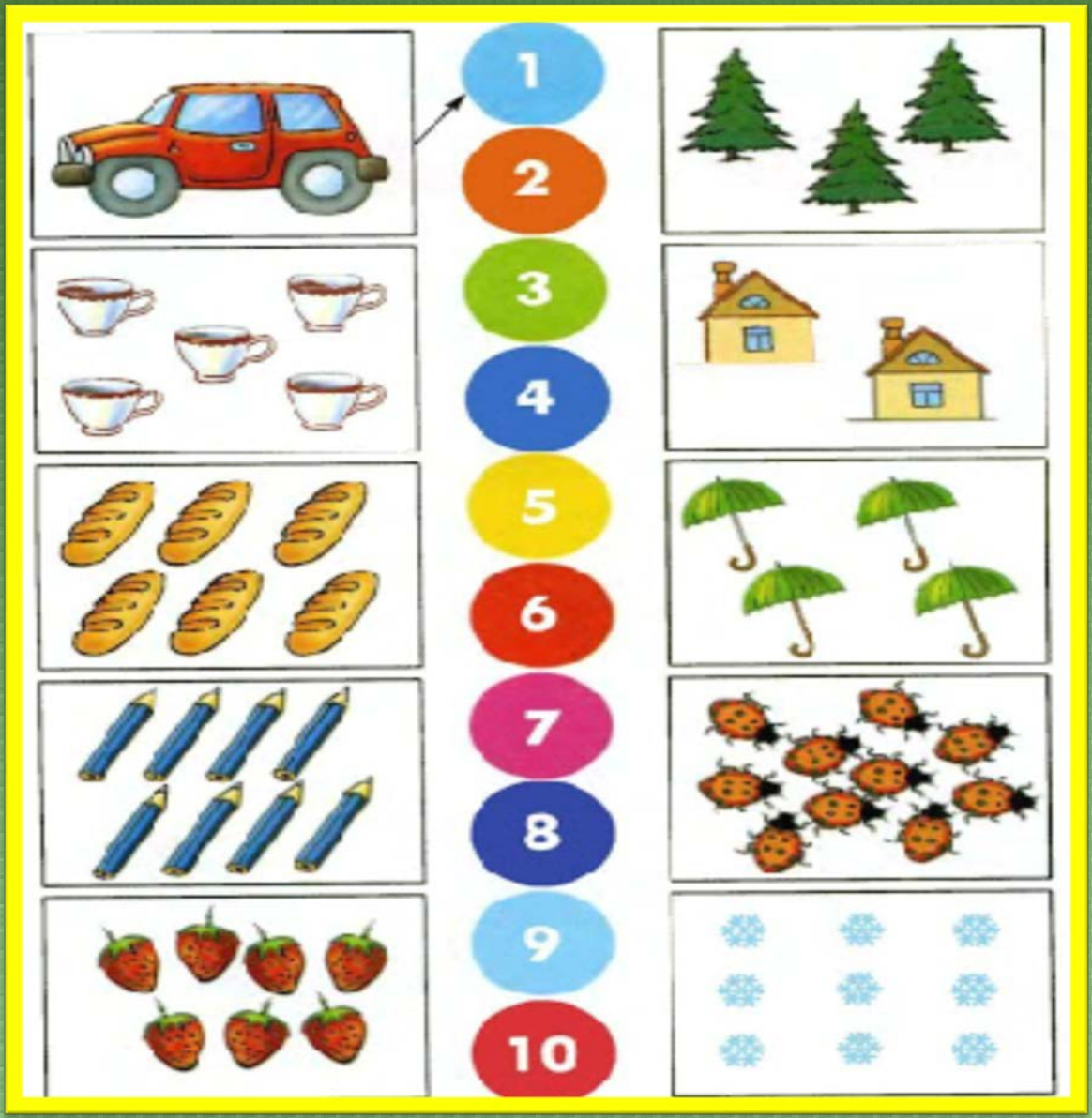

❖ Реши пример

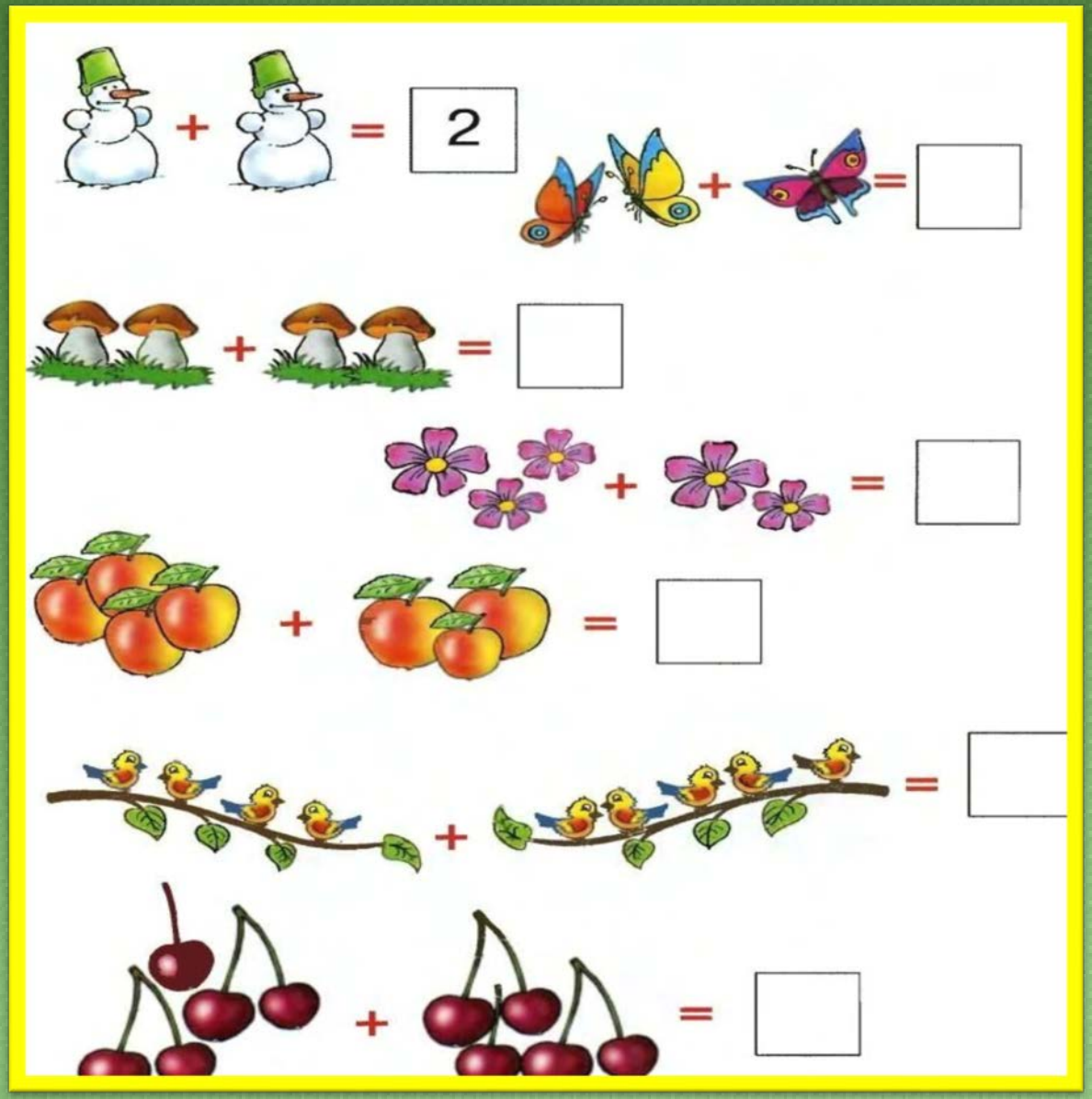

❖ **Посчитай и дай ответ**

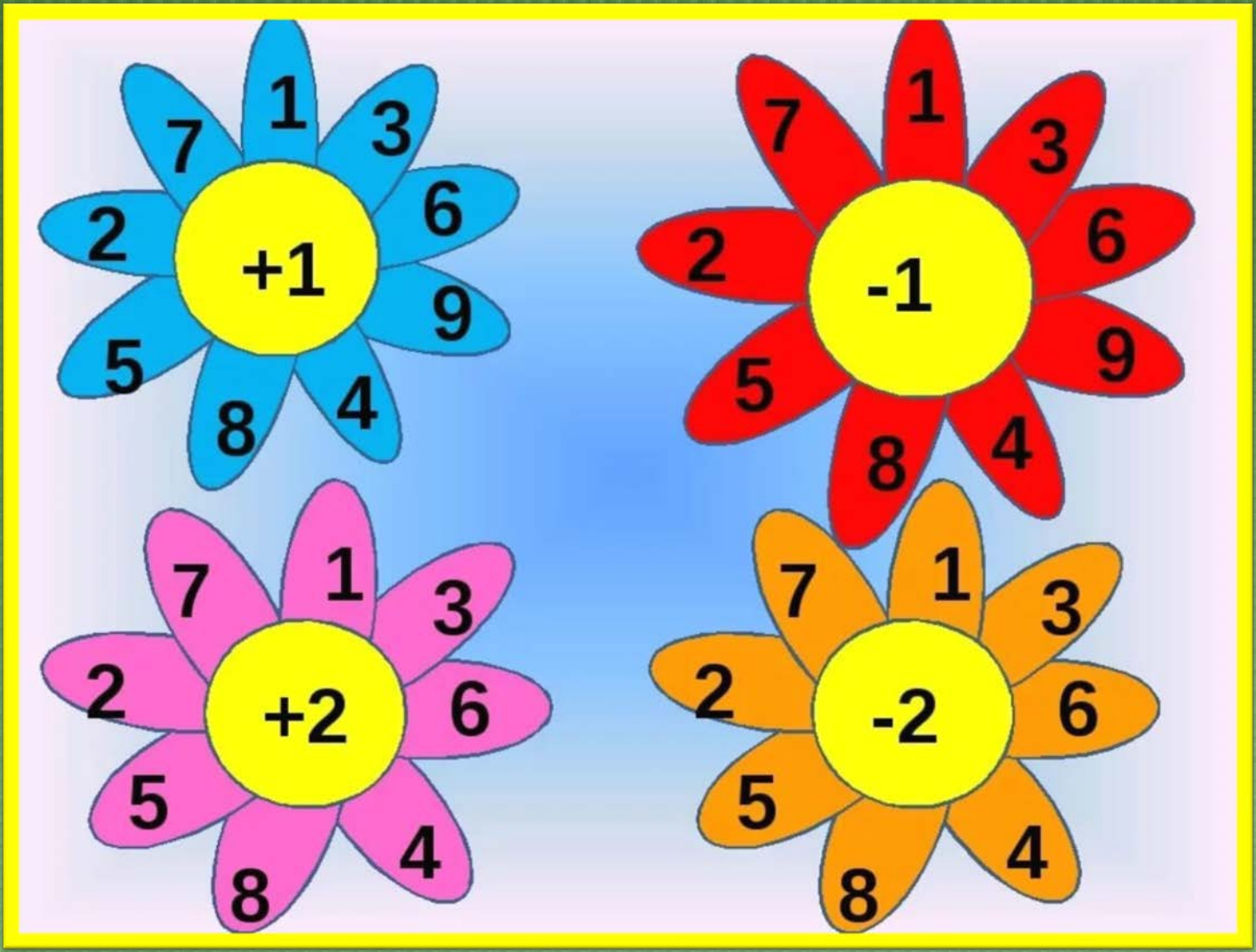

Источник:

https://www.google.com/search?q=математические+примеры+в+картинках&